姓名：＿＿＿＿＿＿＿＿
班別：＿＿＿＿＿＿＿＿（　）
日期：＿＿＿＿＿＿＿＿

19 面積的量度

▲ 找出陰影部分的面積。

1.

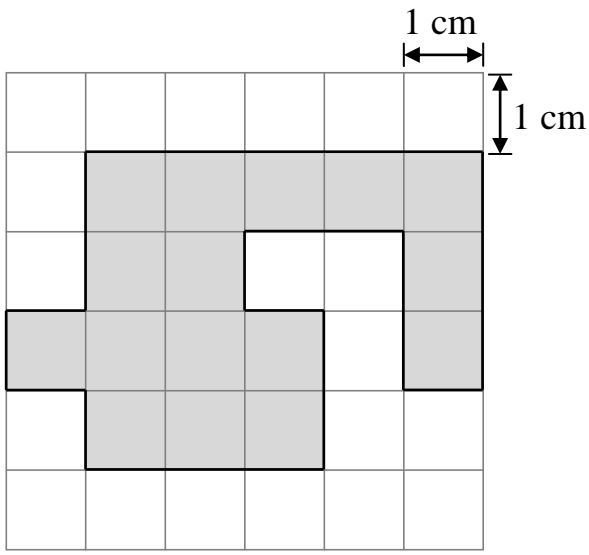

＿16＿ 平方厘米

2.

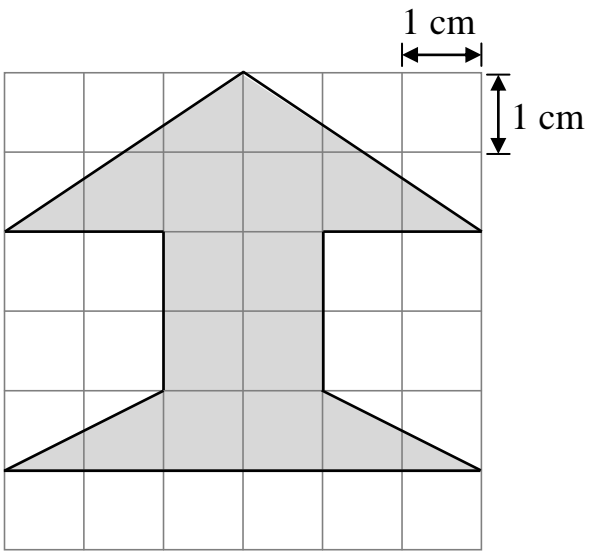

＿14＿ 平方厘米

3.

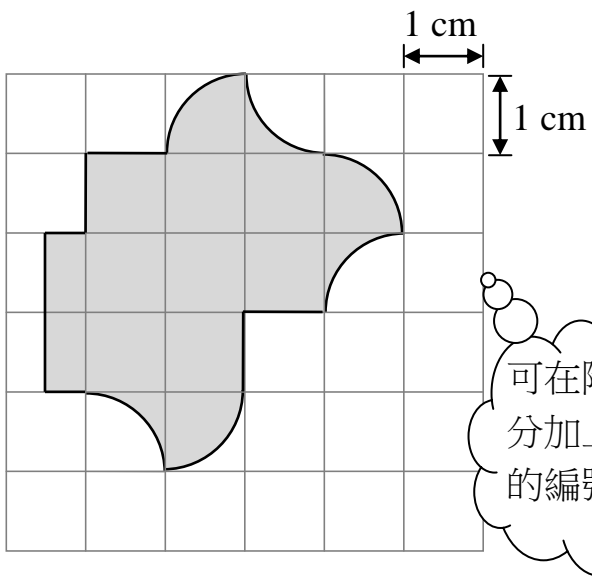

約 ＿12＿ 平方厘米

4.

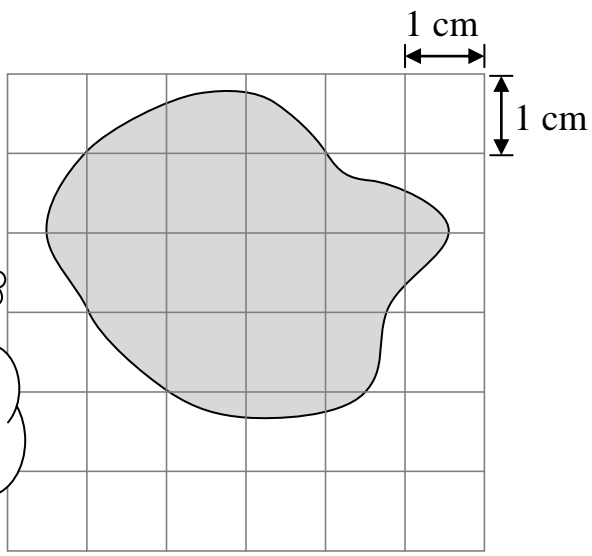

約 ＿13 或 14＿ 平方厘米

可在陰影部分加上適當的編號。

▲ **圈出適當的面積單位。**

5.

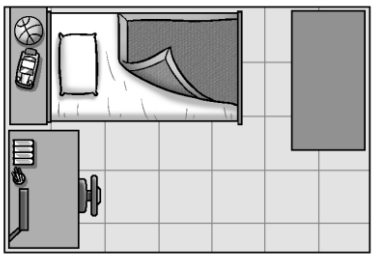

睡房地面的面積

(cm^2 / m^2)

6.

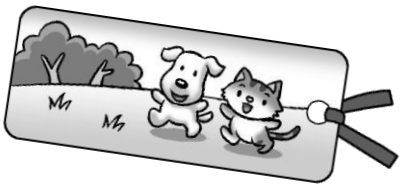

書籤的面積

(cm^2 / m^2)

7.

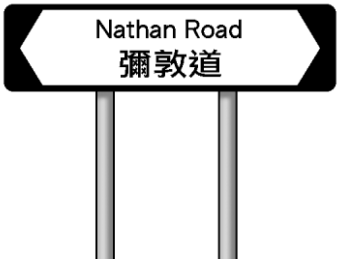

路牌的面積

(cm^2 / m^2)

8.

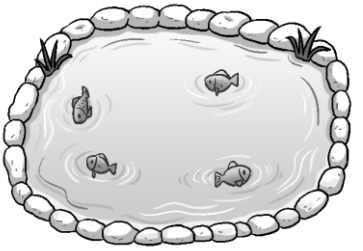

魚塘的面積

(cm^2 / m^2)

在下面的方格紙上以直線畫出一個圖形，填上顏色，並找出它的面積。

9.

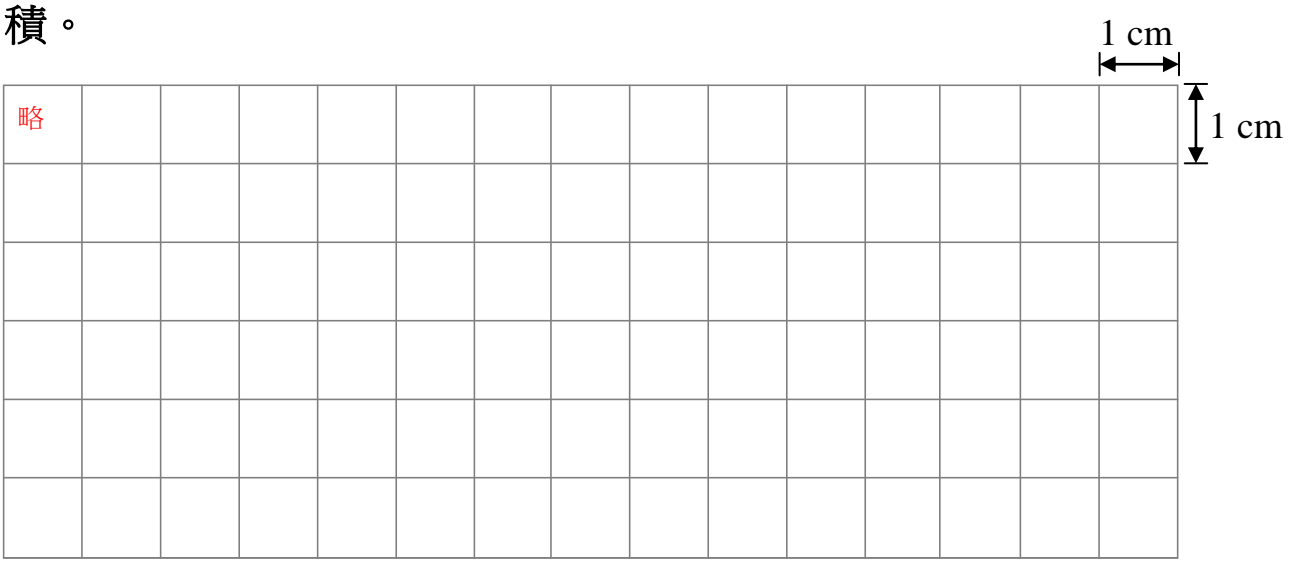

圖形的面積是 略 cm^2。